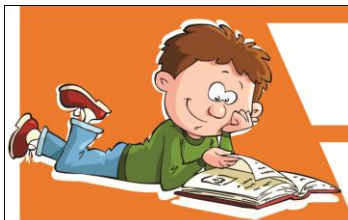

Fichas de Trabajo

MATEMÁTICA

5 AÑOS

NO PERTENECE

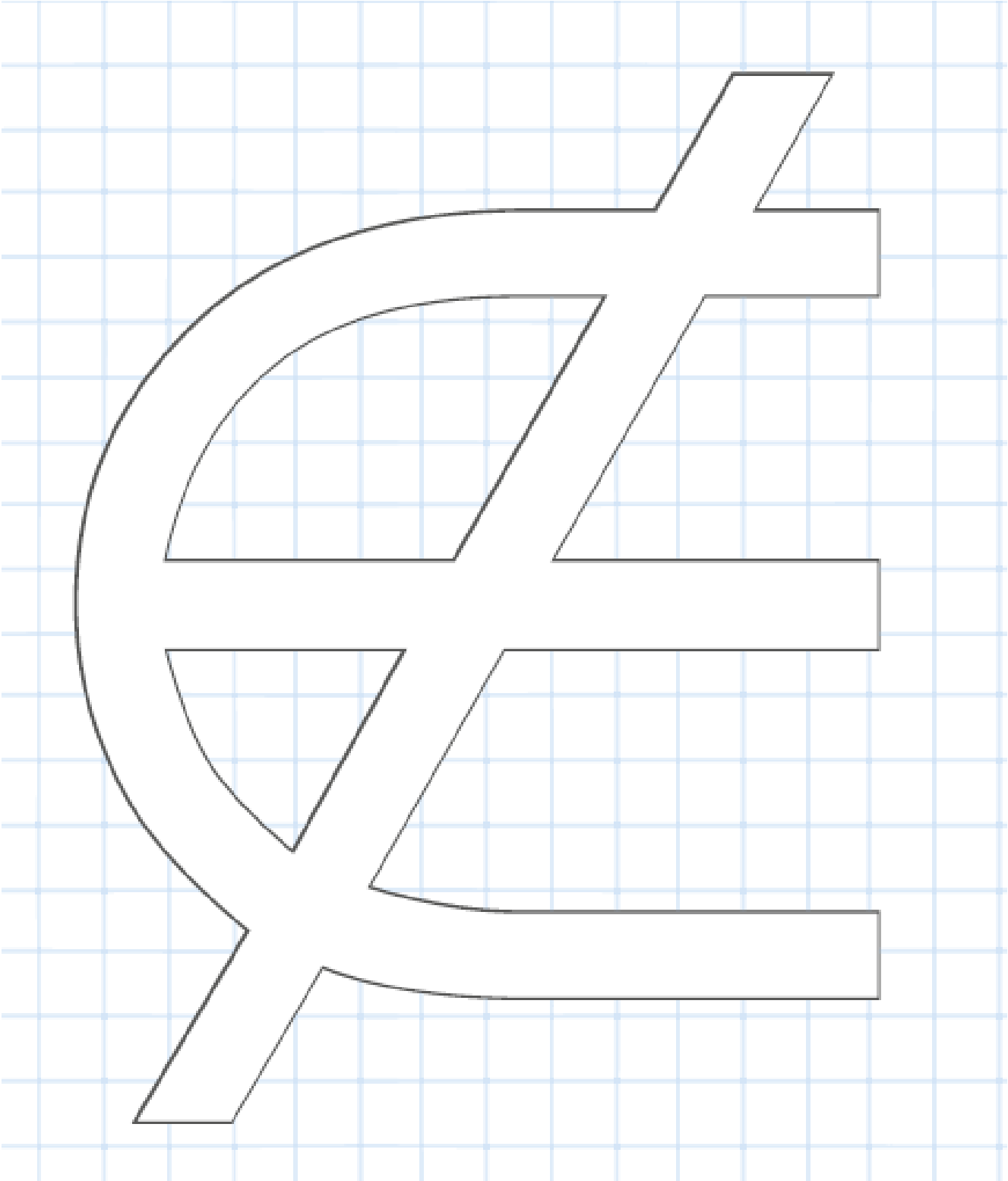

Deja tos huellitas de tempera rojo en el signo $\notin$

NO PERTENECE

En cada espacio, colorea la figura que no corresponde al grupo.

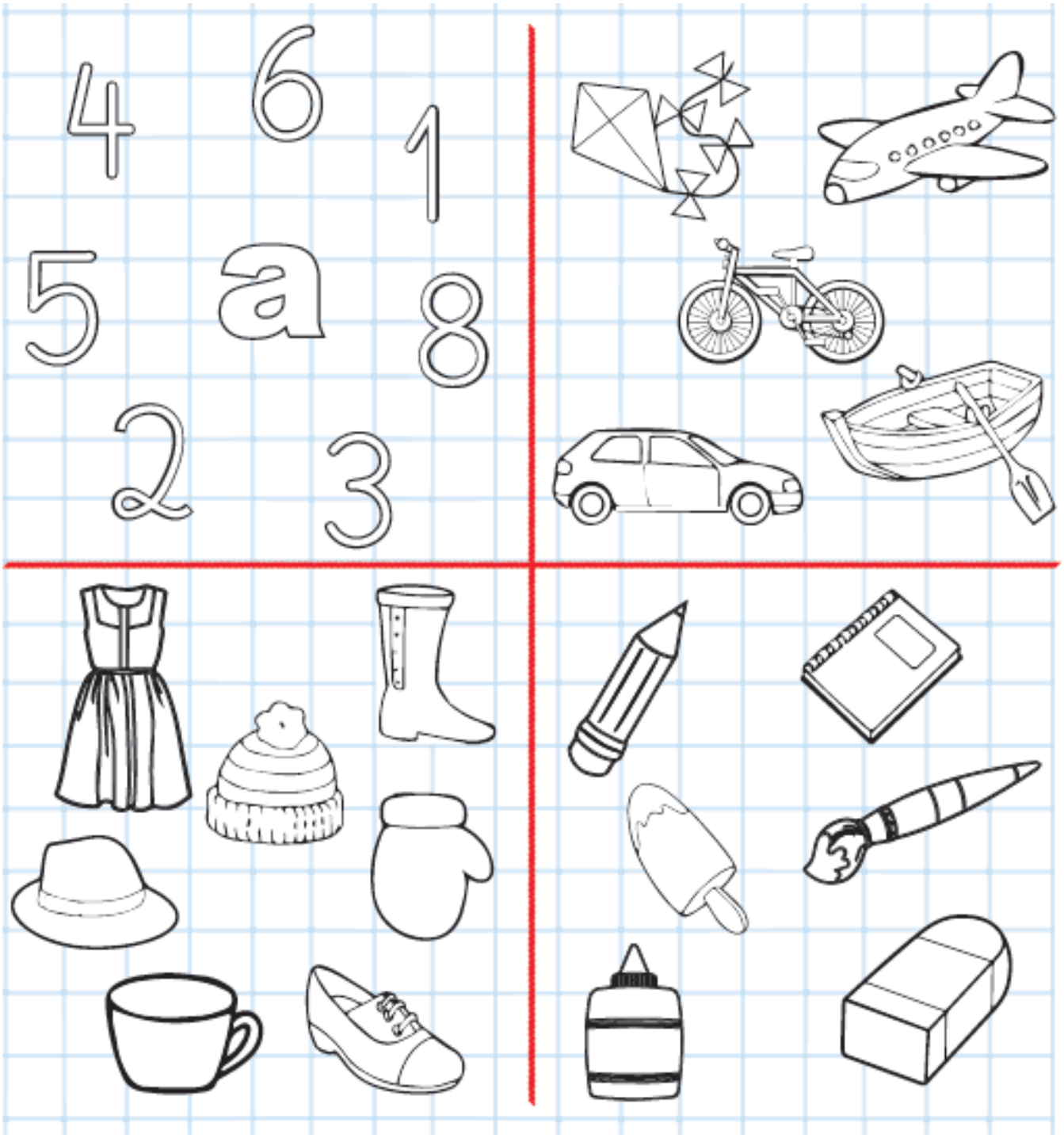

Marca con un aspa (X) los elementos que no pertenecen al conjunto de frutas.

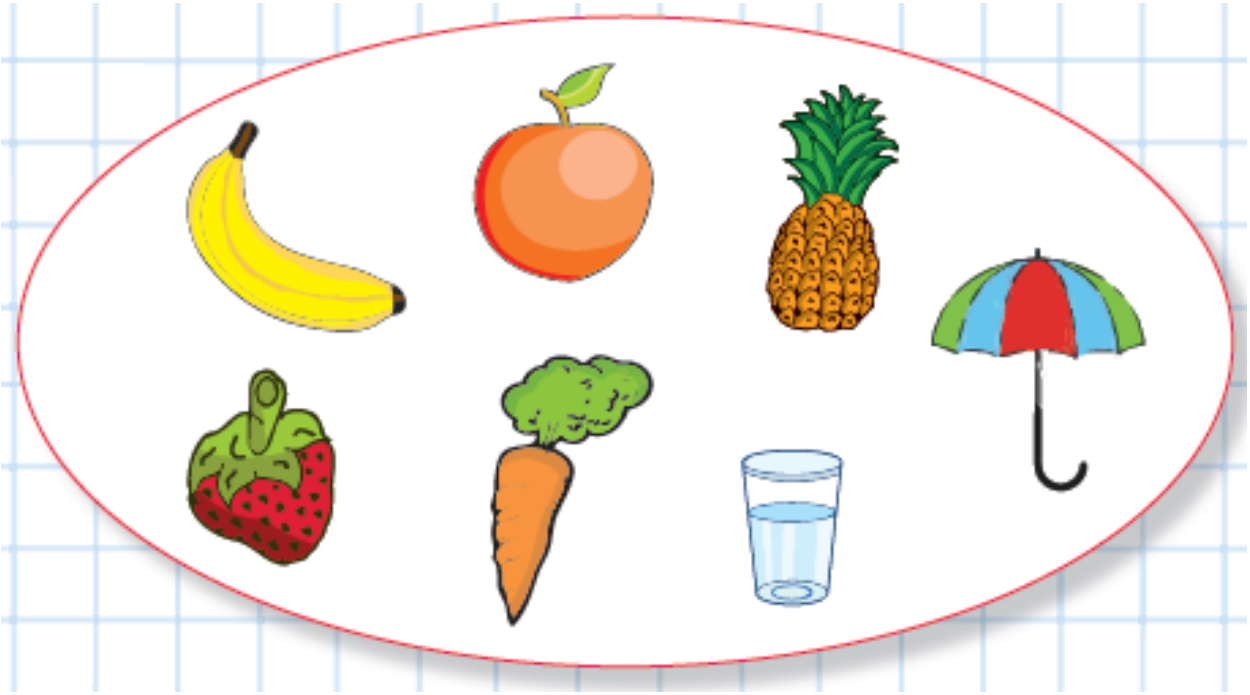

Marca con un aspa (X) los no pertenecen al conjunto de animales que tienen cuatro patas.

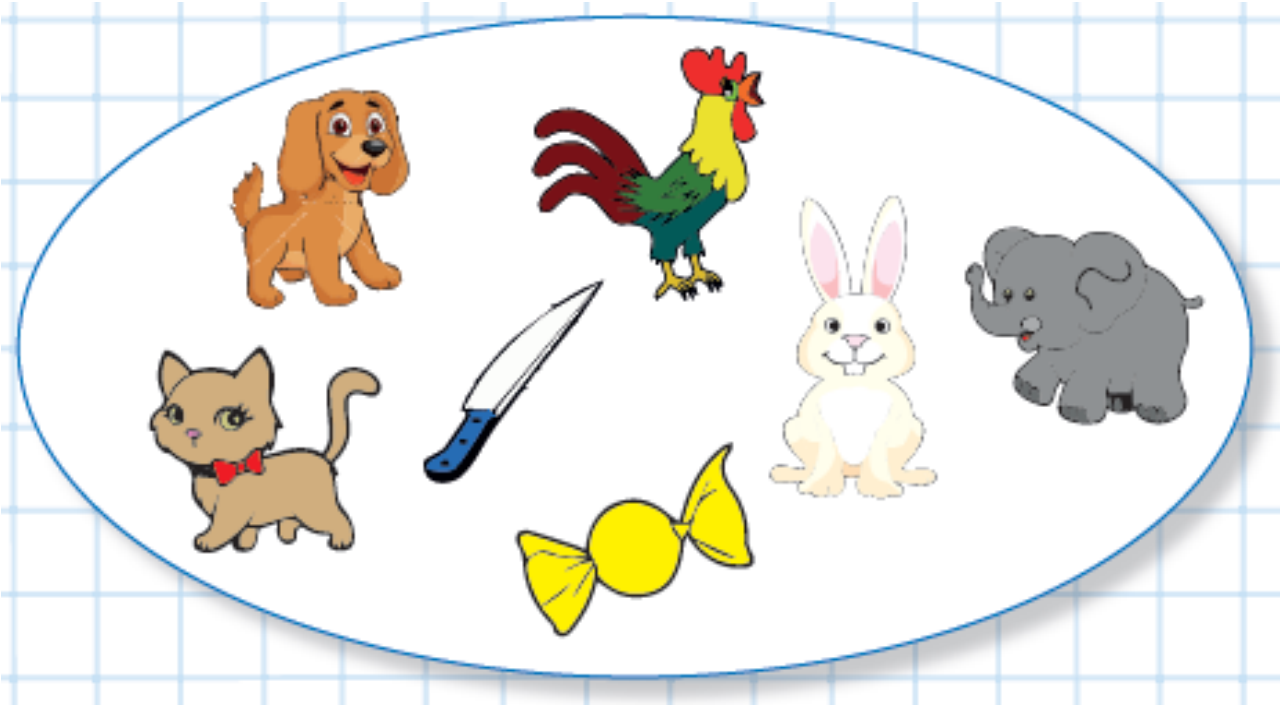

Observa y marca ($\notin$) la figura que no pertenece al conjunto.

Medios de transporte

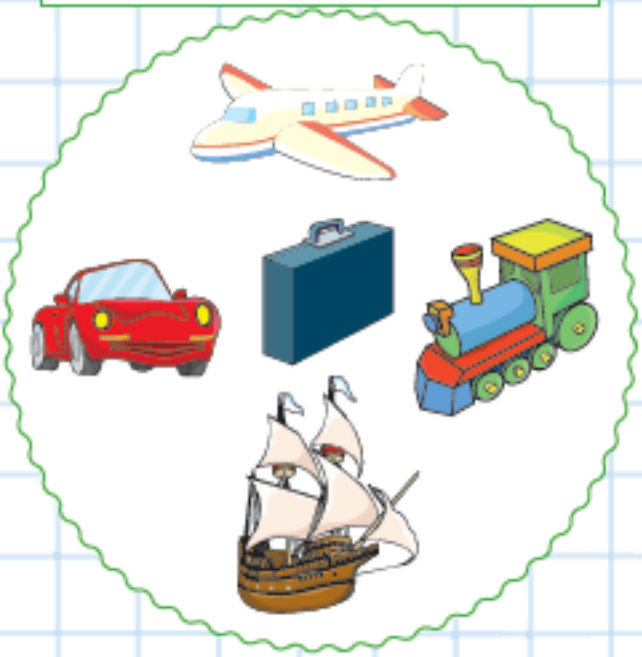

Animales

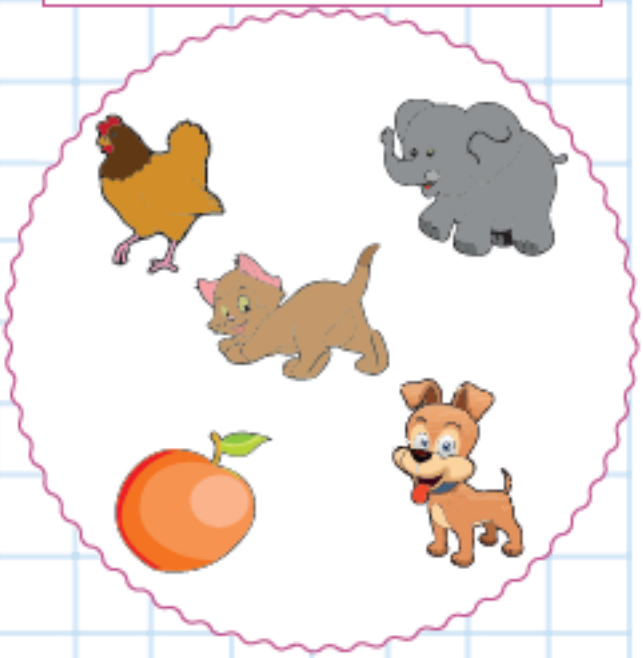

Ropa

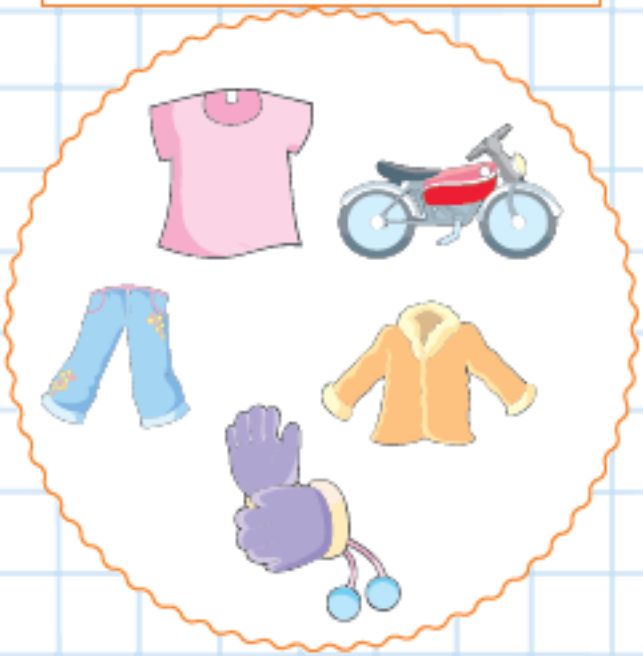

Juguetes

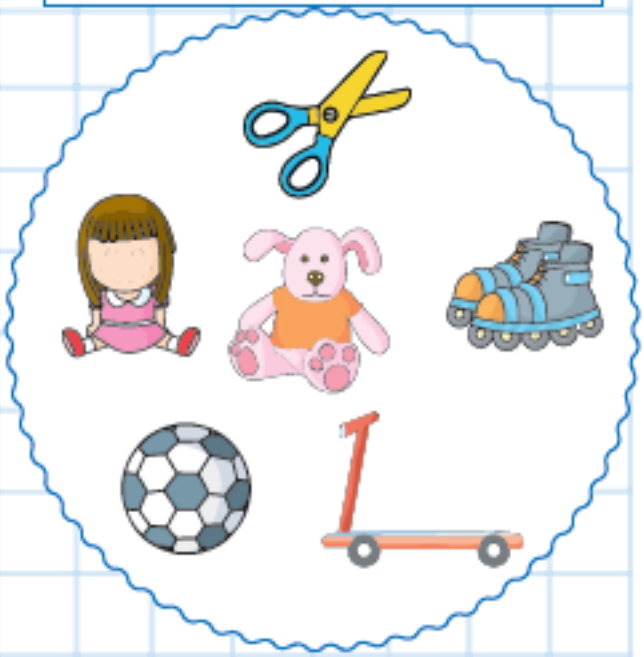

Observa y marca al elemento que no pertenece ($\notin$) al conjunto.

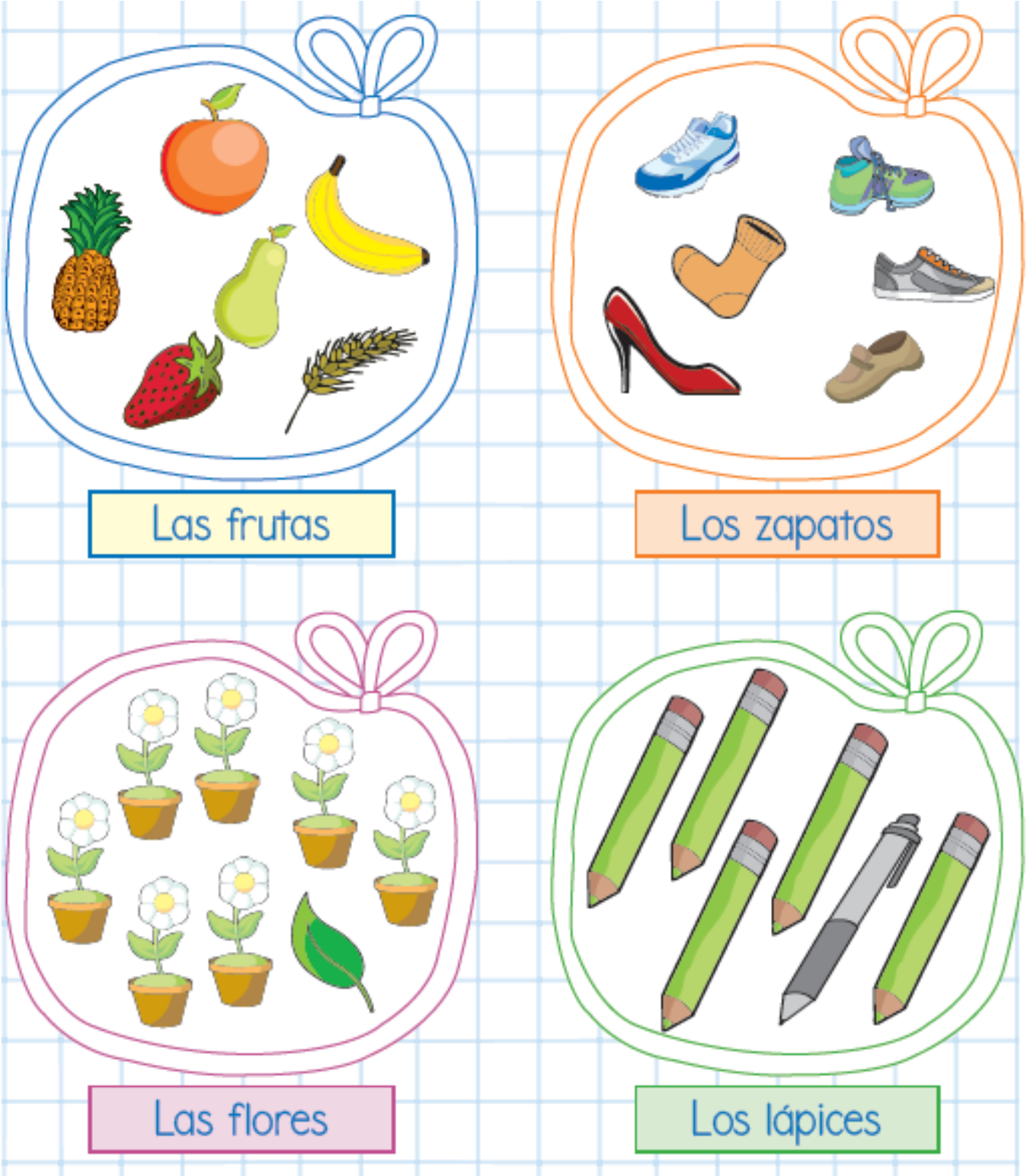

Tacha el elemento que no pertenece y encierra con una cuerda el conjunto formado en cada recuadro.

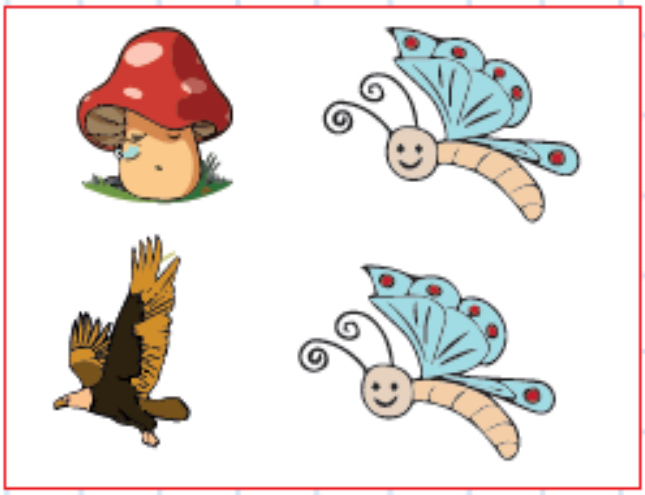

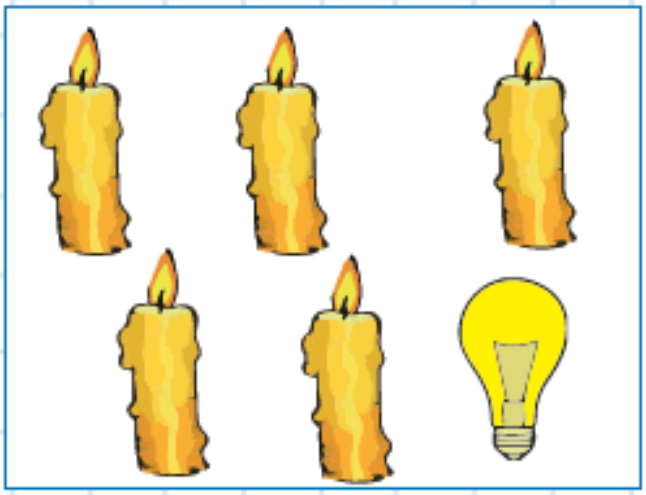

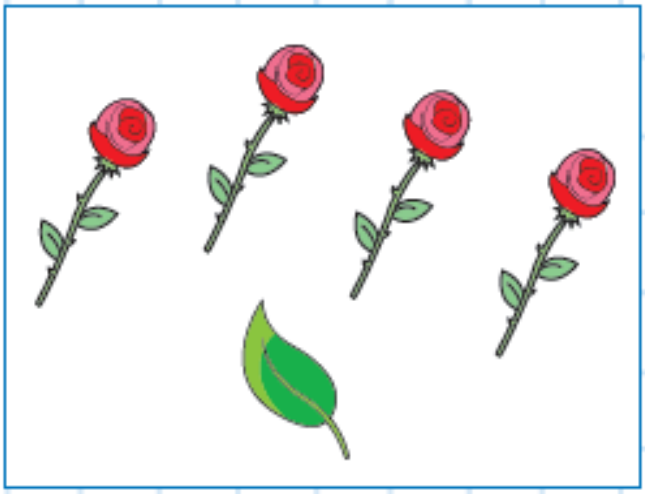

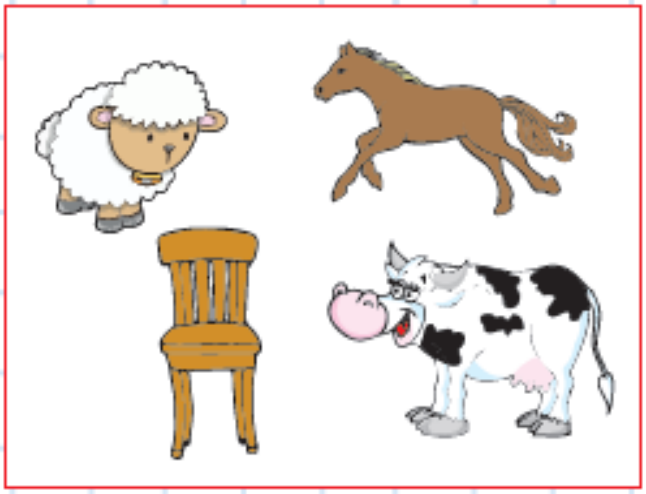

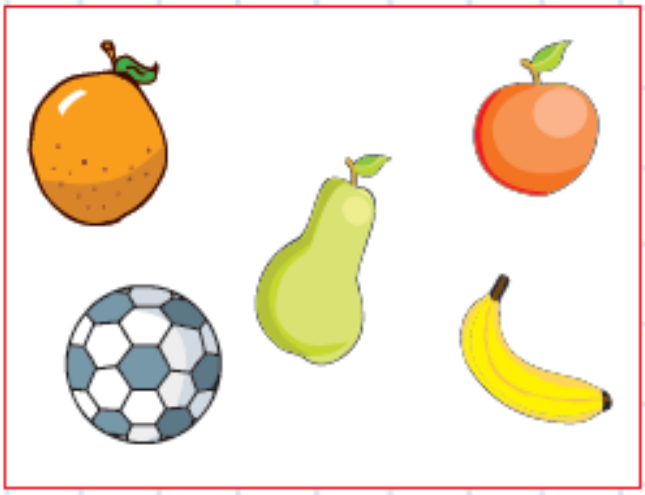

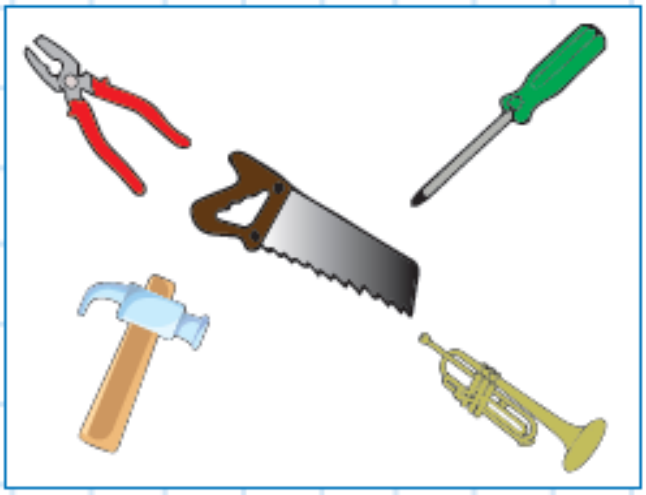

Tacha en cada fila la figura que no se relaciona en los demás.

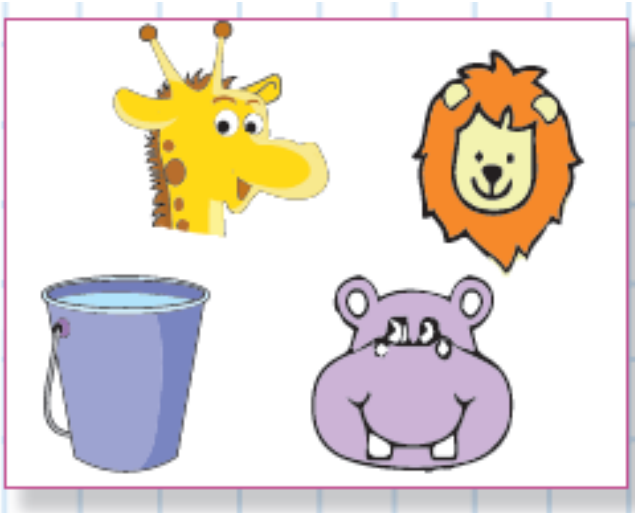

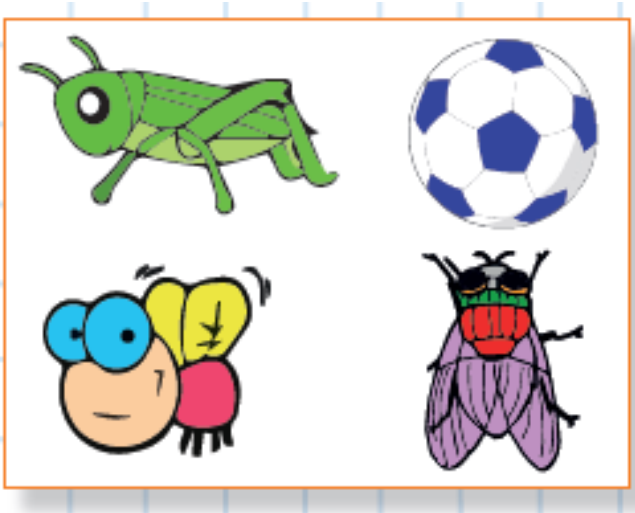

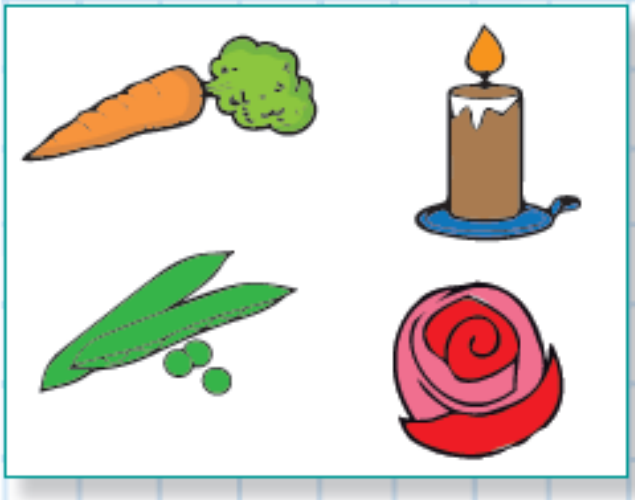

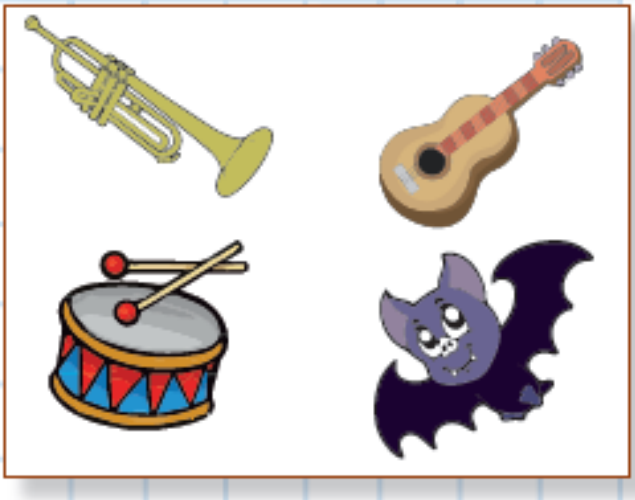

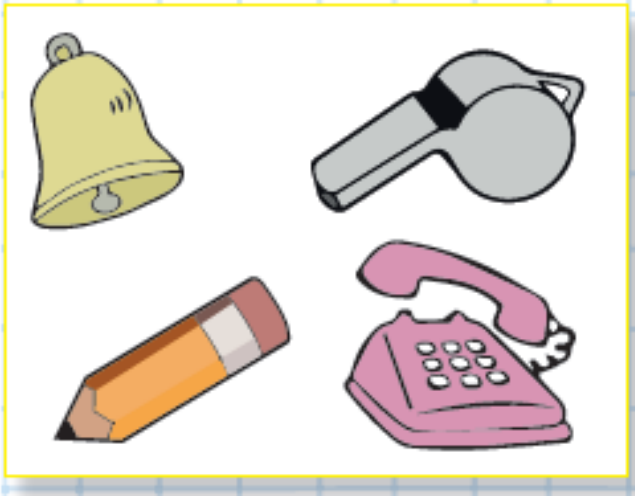

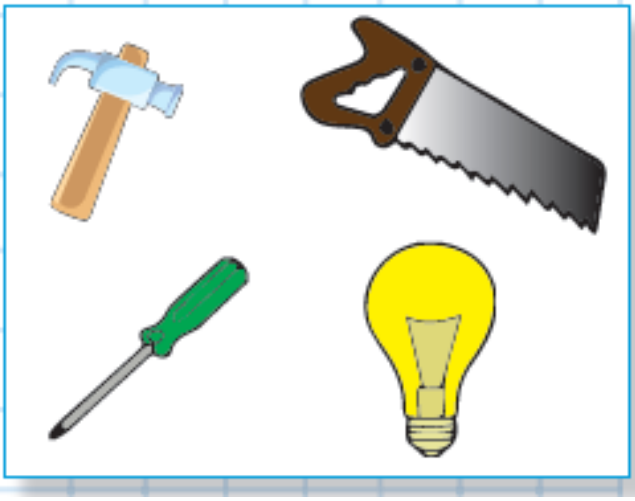

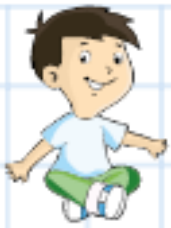

El signo ($\in$) se lee: **"PERTENECE"**
y ($\notin$) se lee: **"NO PERTENECE"**

Observo y escribo si el elemento pertenece ($\in$) o no pertenece ($\notin$) al conjunto.

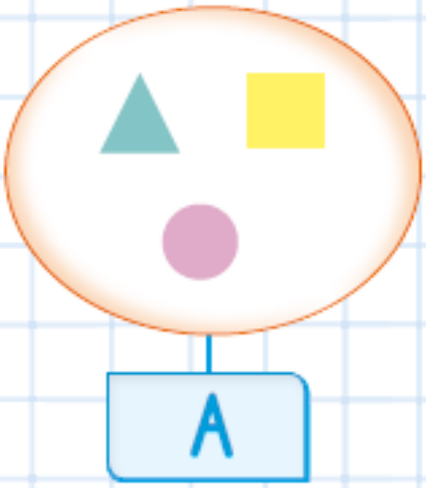

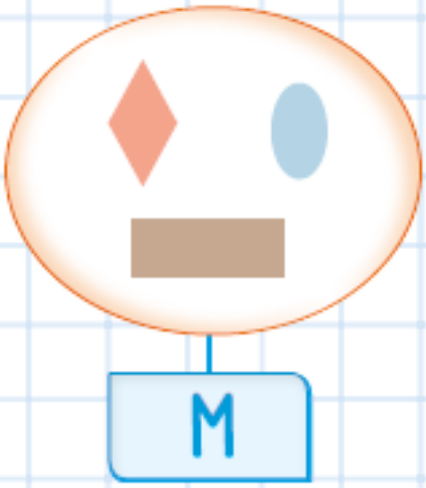

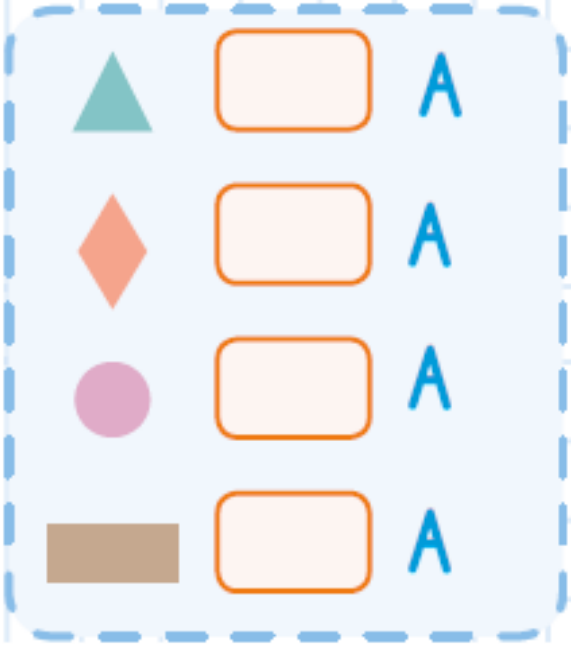

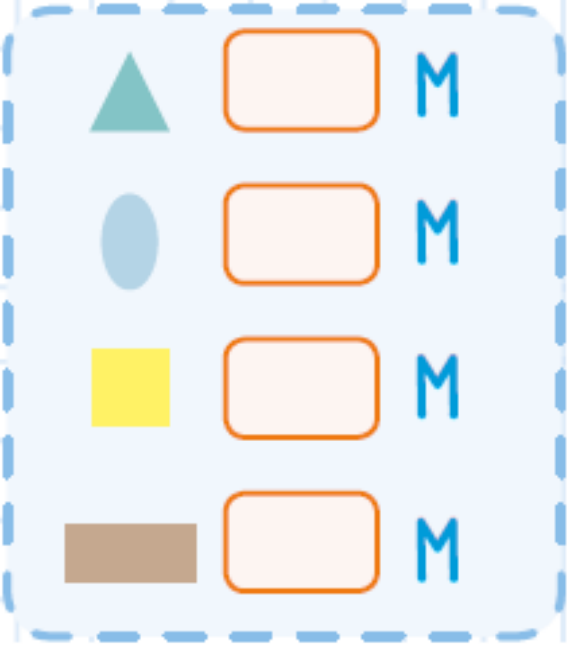

Observa y escribe si el elemento ∈ o ∉ al conjunto.

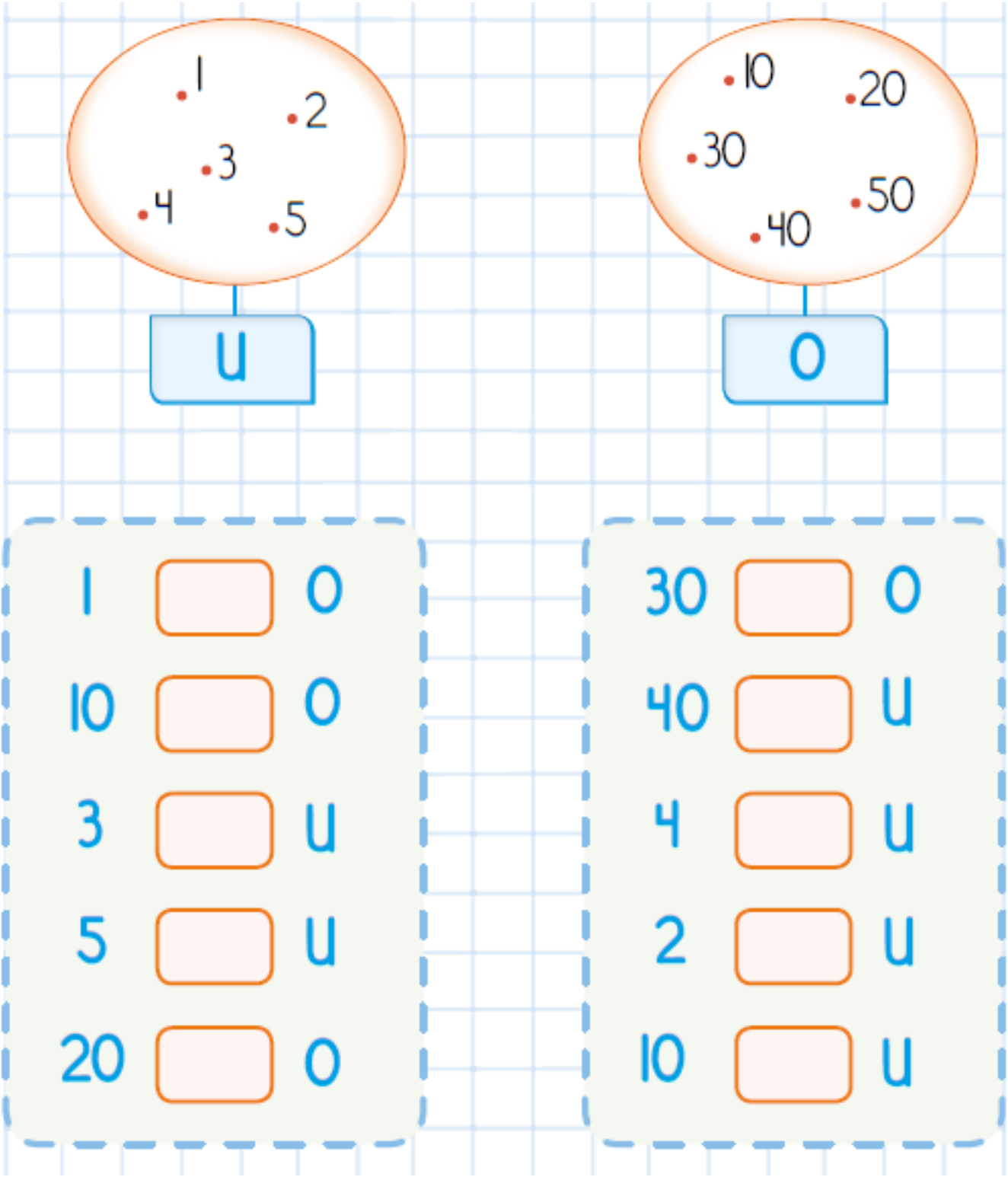

Observa y escribe si el elemento ∈ o ∉ al conjunto.

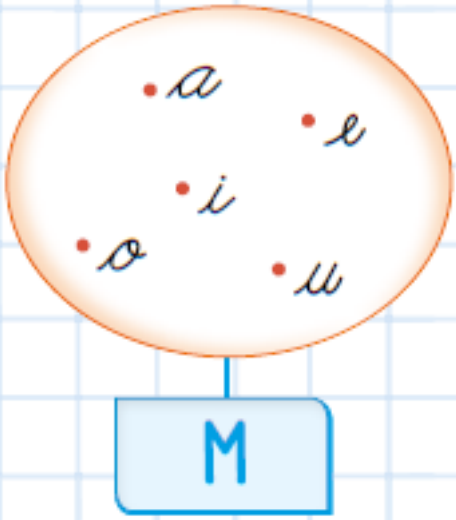

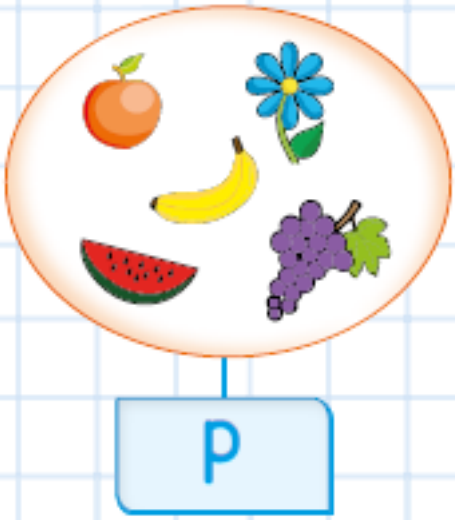

a		M
		M
u		P
e		M
i		P

		P
i		P
		M
		M
		P